**«УТВЕРЖДАЮ»**
**Руководитель**
**ФГБНУ «Федеральный институт педагогических измерений»**

**О.А. Решетникова**
**«31» октября 2013 г.**

**«СОГЛАСОВАНО»**
**Председатель**
**Научно-методического совета**
**ФГБНУ «ФИПИ»**
**по информатике и ИКТ**

**В. Б. Бетелин**
**«30» октября 2013 г.**

Государственная (итоговая) аттестация 2014 года (в новой форме)
по ИНФОРМАТИКЕ и ИКТ обучающихся, освоивших основные
общеобразовательные программы

# Демонстрационный вариант
контрольных измерительных материалов для проведения
в 2014 году государственной (итоговой) аттестации
(в новой форме) по ИНФОРМАТИКЕ и ИКТ обучающихся,
освоивших основные общеобразовательные программы
основного общего образования

подготовлен Федеральным государственным бюджетным
научным учреждением
«ФЕДЕРАЛЬНЫЙ ИНСТИТУТ ПЕДАГОГИЧЕСКИХ ИЗМЕРЕНИЙ»



**Демонстрационный вариант**
**контрольных измерительных материалов для проведения**
**в 2014 году государственной (итоговой) аттестации (в новой форме)**
**по ИНФОРМАТИКЕ и ИКТ обучающихся, освоивших основные**
**общеобразовательные программы основного общего образования**

## Пояснения к демонстрационному варианту экзаменационной работы

При ознакомлении с демонстрационным вариантом 2014 г. следует иметь в виду, что задания, включённые в демонстрационный вариант, не отражают всех элементов содержания, которые будут проверяться с помощью вариантов КИМ в 2014 г. Полный перечень элементов содержания, которые могут контролироваться на экзамене 2014 г., приведён в кодификаторе элементов содержания экзаменационной работы для выпускников IX классов общеобразовательных учреждений по информатике и ИКТ, размещённом на сайте: www.fipi.ru.

Демонстрационный вариант предназначен для того, чтобы дать возможность любому участнику экзамена и широкой общественности составить представление о структуре экзаменационной работы, числе и форме заданий, а также об их уровне сложности. Приведённые критерии оценивания выполнения заданий с развёрнутым ответом, включённые в демонстрационный вариант экзаменационной работы, позволят составить представление о требованиях к полноте и правильности записи развёрнутого ответа.

Эти сведения дают выпускникам возможность выработать стратегию подготовки к сдаче экзамена по информатике и ИКТ.

© 2014 Федеральная служба по надзору в сфере образования и науки Российской Федерации

## Демонстрационный вариант 2014 года

### Инструкция по выполнению работы

На выполнение экзаменационной работы по информатике отводится 2 часа 30 минут (150 минут). Экзаменационная работа состоит из 3 частей, включающих в себя 20 заданий. К выполнению заданий части 3 учащийся переходит, сдав выполненные задания частей 1 и 2 экзаменационной работы. Учащийся может самостоятельно определять время, которое он отводит на выполнение заданий частей 1 и 2, но рекомендуемое время – 1 час 15 минут (75 минут) и на выполнение заданий части 3 также 1 час 15 минут (75 минут).

При решении заданий частей 1 и 2 **нельзя** пользоваться компьютером, калькулятором, справочной литературой.

Часть 1 содержит 6 заданий (1–6) с выбором ответа. К каждому заданию даётся четыре варианта ответа, из которых только один верный. При выполнении этих заданий обведите кружком номер выбранного ответа в экзаменационной работе. Если Вы обвели не тот номер, то зачеркните этот обведённый номер крестиком, а затем обведите номер нового ответа.

Часть 2 содержит 12 заданий (7–18) с кратким ответом. Для заданий части 2 ответ записывайте в экзаменационной работе в отведённом для этого месте. В случае записи неверного ответа зачеркните его и запишите рядом новый.

Часть 3 представляет собой практические задания, которые необходимо выполнить на компьютере.

Часть 3 содержит 2 задания (19, 20), на которые следует дать развёрнутый ответ. Решением для каждого задания является файл, который необходимо сохранить под именем, указанным организаторами экзамена, в формате, также установленном организаторами.

При выполнении заданий Вы можете пользоваться черновиком. Обращаем Ваше внимание на то, что записи в черновике не будут учитываться при оценивании работы.

Баллы, полученные Вами за выполненные задания, суммируются. Постарайтесь выполнить как можно больше заданий и набрать наибольшее количество баллов.

***Желаем успеха!***

© 2014 Федеральная служба по надзору в сфере образования и науки Российской Федерации



## Часть 1

***При выполнении заданий с выбором ответа (1–6) обведите кружком номер правильного ответа в экзаменационной работе.***

**1** В одной из кодировок Unicode каждый символ кодируется 16 битами. Определите размер следующего предложения в данной кодировке.
**Я к вам пишу – чего же боле? Что я могу ещё сказать?**

1) 52 байт
2) 832 бит
3) 416 байт
4) 104 бит

**2** Для какого из приведённых чисел ложно высказывание:
**НЕ** (число > 50) **ИЛИ** (число чётное)?

1) 123 2) 56 3) 9 4) 8

**3** Между населёнными пунктами A, B, C, D, E построены дороги, протяжённость которых (в километрах) приведена в таблице.

| | A | B | C | D | E |
|---|---|---|---|---|---|
| A | | 2 | 5 | 1 | |
| B | 2 | | 1 | | |
| C | 5 | 1 | | 3 | 2 |
| D | 1 | | 3 | | |
| E | | | 2 | | |

Определите длину кратчайшего пути между пунктами A и E. Передвигаться можно только по дорогам, протяжённость которых указана в таблице.

1) 4 2) 5 3) 6 4) 7

**4** В некотором каталоге хранился файл **Хризантема.doc,** имевший полное имя **D:\2013\Осень\Хризантема.doc**. В этом каталоге создали подкаталог **Ноябрь** и файл **Хризантема.doc** переместили в созданный подкаталог. Укажите полное имя этого файла после перемещения.

1) D:\2013\Осень\Ноябрь\Хризантема.doc
2) D:\Ноябрь\Хризантема.doc
3) D:\2013\Осень\Хризантема.doc
4) D:\2013\Ноябрь\Хризантема.doc

© 2014 Федеральная служба по надзору в сфере образования и науки Российской Федерации

**5**

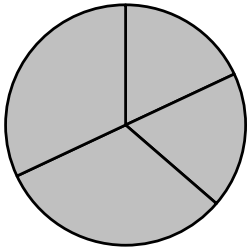

Дан фрагмент электронной таблицы.

| | A | B | C | D |
|---|---|---|---|---|
| **1** | 3 | 4 | 2 | 5 |
| **2** | | =D1–1 | =A1+B1 | =C1+D1 |

Какая из формул, приведённых ниже, может быть записана в ячейке A2, чтобы построенная после выполнения вычислений диаграмма по значениям диапазона ячеек A2:D2 соответствовала рисунку?

1) =D1–A1 2) =B1/C1 3) =D1–C1+1 4) =B1*4

**6** Исполнитель Чертёжник перемещается на координатной плоскости, оставляя след в виде линии. Чертёжник может выполнять команду **Сместиться на (*a*, *b*)** (где *a*, *b* – целые числа), перемещающую Чертёжника из точки с координатами (*x*, *y*) в точку с координатами (*x* + *a*, *y* + *b*). Если числа *a*, *b* положительные, значение соответствующей координаты увеличивается; если отрицательные – уменьшается.
Например, если Чертёжник находится в точке с координатами (9, 5), то команда **Сместиться на (1, –2)** переместит Чертёжника в точку (10, 3).
Запись
**Повтори *k* раз**
**Команда1 Команда2 Команда3**
**конец**
означает, что последовательность команд **Команда1 Команда2 Команда3** повторится *k* раз.
Чертёжнику был дан для исполнения следующий алгоритм:
**Повтори 3 раз**
**Сместиться на (–2, –3) Сместиться на (3, 2) Сместиться на (–4, 0)**
**конец**
На какую одну команду можно заменить этот алгоритм, чтобы Чертёжник оказался в той же точке, что и после выполнения алгоритма?

1) Сместиться на (–9, –3)
2) Сместиться на (–3, 9)
3) Сместиться на (–3, –1)
4) Сместиться на (9, 3)

© 2014 Федеральная служба по надзору в сфере образования и науки Российской Федерации



## Часть 2

***Ответом к заданиям этой части (7–18) является набор символов (букв или цифр), которые следует записать в отведённом в задании поле для записи ответа.***

**7** Разведчик передал в штаб радиограмму

• – – • • • – • • – – • • – • – –

В этой радиограмме содержится последовательность букв, в которой встречаются только буквы А, Д, Ж, Л, Т. Каждая буква закодирована с помощью азбуки Морзе. Разделителей между кодами букв нет. Запишите в ответе переданную последовательность букв.
Нужный фрагмент азбуки Морзе приведён ниже.

| А | Д | Ж | Л | Т |
|---|---|---|---|---|
| • – | – • • | • – • • | – | • • • – |

Ответ: _____.

**8** В программе «:=» обозначает оператор присваивания, знаки «+», «–», «*» и «/» – соответственно операции сложения, вычитания, умножения и деления. Правила выполнения операций и порядок действий соответствуют правилам арифметики.
Определите значение переменной a после выполнения алгоритма:

```
a := 6
b := 2
b := a/2*b
a := 2*a+3*b
```

В ответе укажите одно целое число – значение переменной a.

Ответ: _____.

**9** Запишите значение переменной s, полученное в результате работы следующей программы. Текст программы приведён на трёх языках программирования.

| Алгоритмический язык | Бейсик | Паскаль |
|---|---|---|
| алг<br>нач<br>цел s, k<br>s := 0<br>нц для k от 6 до 12<br>s := s+10<br>кц<br>вывод s<br>кон | DIM k, s AS INTEGER<br>s = 0<br>FOR k = 6 TO 12<br>s = s+10<br>NEXT k<br>PRINT s | Var s,k: integer;<br>Begin<br>s := 0;<br>for k := 6 to 12 do<br>s := s+10;<br>writeln(s);<br>End. |

Ответ: _____.

© 2014 Федеральная служба по надзору в сфере образования и науки Российской Федерации

**10** В таблице Dat представлены данные о количестве голосов, поданных за 10 исполнителей народных песен (Dat[1] – количество голосов, поданных за первого исполнителя, Dat[2] – за второго и т. д.). Определите, какое число будет напечатано в результате работы следующей программы. Текст программы приведён на трёх языках программирования.

| Алгоритмический язык | Бейсик | Паскаль |
|---|---|---|
| алг<br>нач<br>целтаб Dat[1:10]<br>цел k, m<br>Dat[1] := 16<br>Dat[2] := 20<br>Dat[3] := 20<br>Dat[4] := 41<br>Dat[5] := 14<br>Dat[6] := 21<br>Dat[7] := 28<br>Dat[8] := 12<br>Dat[9] := 15<br>Dat[10] := 35<br>m := 0<br>нц для k от 1 до 10<br>если Dat[k]>m то<br>m := Dat[k]<br>все<br>кц<br>вывод m<br>кон | DIM Dat(10) AS INTEGER<br>DIM k,m AS INTEGER<br>Dat(1) = 16: Dat(2) = 20<br>Dat(3) = 20: Dat(4) = 41<br>Dat(5) = 14: Dat(6) = 21<br>Dat(7) = 28: Dat(8) = 12<br>Dat(9) = 15:Dat(10) = 35<br>m = 0<br>FOR k = 1 TO 10<br>IF Dat(k)>m THEN<br>m = Dat(k)<br>ENDIF<br>NEXT k<br>PRINT m | Var k, m: integer;<br>Dat: array[1..10] of integer;<br>Begin<br>Dat[1] := 16; Dat[2] := 20;<br>Dat[3] := 20; Dat[4] := 41;<br>Dat[5] := 14; Dat[6] := 21;<br>Dat[7] := 28; Dat[8] := 12;<br>Dat[9] := 15; Dat[10] := 35;<br>m := 0;<br>for k := 1 to 10 do<br>if Dat[k]>m then<br>begin<br>m := Dat[k]<br>end;<br>writeln(m);<br>End. |

Ответ: _____.

**11**

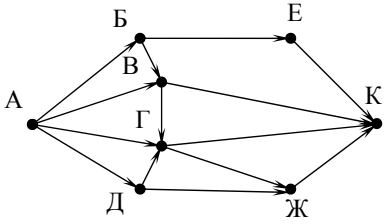

На рисунке – схема дорог, связывающих города А, Б, В, Г, Д, Е, Ж и К. По каждой дороге можно двигаться только в одном направлении, указанном стрелкой. Сколько существует различных путей из города А в город К?

Ответ: _____.

© 2014 Федеральная служба по надзору в сфере образования и науки Российской Федерации



**12** Ниже в табличной форме представлен фрагмент базы данных «Отправление поездов дальнего следования».

| Пункт назначения | Категория поезда | Время в пути | Вокзал |
|---|---|---|---|
| Махачкала | скорый | 39.25 | Павелецкий |
| Махачкала | скорый | 53.53 | Курский |
| Мурманск | скорый | 35.32 | Ленинградский |
| Мурманск | скорый | 32.50 | Ленинградский |
| Мурманск | пассажирский | 37.52 | Ленинградский |
| Мурманск | пассажирский | 37.16 | Ленинградский |
| Назрань | пассажирский | 40.23 | Павелецкий |
| Нальчик | скорый | 34.55 | Казанский |
| Нерюнгри | скорый | 125.41 | Казанский |
| Новосибирск | скорый | 47.30 | Ярославский |
| Нижневартовск | скорый | 52.33 | Казанский |
| Нижний Тагил | фирменный | 31.36 | Ярославский |

Сколько записей в данном фрагменте удовлетворяют условию **(Категория поезда = «скорый») И (Время в пути > 36.00)**?
В ответе укажите одно число – искомое количество записей.

Ответ: _____.

**13** Переведите число 126 из десятичной системы счисления в двоичную систему счисления.
В ответе укажите двоичное число. Основание системы счисления указывать не нужно.

Ответ: _____.

© 2014 Федеральная служба по надзору в сфере образования и науки Российской Федерации

**14** У исполнителя Делитель две команды, которым присвоены номера:
**1. раздели на 2**
**2. вычти 1**
Первая из них уменьшает число на экране в 2 раза, вторая уменьшает его на 1.
Исполнитель работает только с натуральными числами.
Составьте алгоритм получения **из числа 65 числа 4**, содержащий не более 5 команд. В ответе запишите только номера команд.

(*Например, 12112 – это алгоритм:*
*раздели на 2*
*вычти 1*
*раздели на 2*
*раздели на 2*
*вычти 1,*
*который преобразует число 42 в число 4).*

Если таких алгоритмов более одного, то запишите любой из них.

Ответ: _____.

**15** Файл размером 2000 Кбайт передаётся через некоторое соединение в течение 30 секунд. Определите размер файла (в Кбайт), который можно передать через это соединение за 12 секунд.
В ответе укажите одно число – размер файла в Кбайт. Единицы измерения писать не нужно.

Ответ: _____.

**16** Автомат получает на вход трёхзначное десятичное число. По полученному числу строится новое десятичное число по следующим правилам.
1. Вычисляются два числа – сумма старшего и среднего разрядов, а также сумма среднего и младшего разрядов заданного числа.
2. Полученные два числа записываются друг за другом в порядке невозрастания (без разделителей).
Пример. Исходное число: 277. Поразрядные суммы: 9, 14. Результат: 149.

Определите, сколько из приведённых ниже чисел могут получиться в результате работы автомата.

1616 169 163 1916 1619 316 916 116

В ответе запишите только количество чисел.

Ответ: _____.

© 2014 Федеральная служба по надзору в сфере образования и науки Российской Федерации



**17** Доступ к файлу **rus.doc**, находящемуся на сервере **obr.org**, осуществляется по протоколу **https**. Фрагменты адреса файла закодированы буквами от А до Ж. Запишите последовательность этих букв, кодирующую адрес указанного файла в сети Интернет.

А) obr.
Б) /
В) org
Г) ://
Д) doc
Е) rus.
Ж) https

Ответ:

| | | | | | | |
|---|---|---|---|---|---|---|
| | | | | | | |

**18** В таблице приведены запросы к поисковому серверу. Для каждого запроса указан его код – соответствующая буква от А до Г. Расположите коды запросов слева направо в порядке **возрастания** количества страниц, которые нашёл поисковый сервер по каждому запросу. По всем запросам было найдено разное количество страниц.
Для обозначения логической операции «ИЛИ» в запросе используется символ «|», а для логической операции «И» – «&».

| Код | Запрос |
|---|---|
| А | Солнце & Воздух |
| Б | Солнце \| Воздух \| Вода |
| В | Солнце \| Воздух \| Вода \| Огонь |
| Г | Солнце \| Воздух |

Ответ:

| | | | |
|---|---|---|---|
| | | | |

© 2014 Федеральная служба по надзору в сфере образования и науки Российской Федерации

## Часть 3

***Задания этой части (19, 20) выполняются на компьютере. Результатом исполнения задания является отдельный файл (для одного задания – один файл). Формат файла, его имя и каталог для сохранения Вам сообщат организаторы экзамена.***

**19** В электронную таблицу занесли данные о калорийности продуктов. Ниже приведены первые пять строк таблицы.

| | A | B | C | D | E |
|---|---|---|---|---|---|
| 1 | Продукт | Жиры, г | Белки, г | Углеводы, г | Калорийность, Ккал |
| 2 | Арахис | 45,2 | 26,3 | 9,9 | 552 |
| 3 | Арахис жареный | 52 | 26 | 13,4 | 626 |
| 4 | Горох отварной | 0,8 | 10,5 | 20,4 | 130 |
| 5 | Горошек зелёный | 0,2 | 5 | 8,3 | 55 |

В столбце A записан продукт; в столбце B – содержание в нём жиров; в столбце C – содержание белков; в столбце D – содержание углеводов и в столбце E – калорийность этого продукта.
Всего в электронную таблицу были занесены данные по 1000 продуктам.

***Выполните задание***
Откройте файл с данной электронной таблицей (расположение файла Вам сообщат организаторы экзамена). На основании данных, содержащихся в этой таблице, ответьте на два вопроса.

1. Сколько продуктов в таблице содержат меньше 50 г углеводов и меньше 50 г белков? Запишите число этих продуктов в ячейку H2 таблицы.
2. Какова средняя калорийность продуктов с содержанием жиров менее 1 г? Ответ на этот вопрос запишите в ячейку H3 таблицы с точностью не менее двух знаков после запятой.

Полученную таблицу необходимо сохранить под именем, указанным организаторами экзамена.

© 2014 Федеральная служба по надзору в сфере образования и науки Российской Федерации



***Выберите ОДНО из предложенных ниже заданий: 20.1 или 20.2.***

**20.1** Исполнитель Робот умеет перемещаться по лабиринту, начерченному на плоскости, разбитой на клетки. Между соседними (по сторонам) клетками может стоять стена, через которую Робот пройти не может.
У Робота есть девять команд. Четыре команды – это команды-приказы:

**вверх вниз влево вправо**

При выполнении любой из этих команд Робот перемещается на одну клетку соответственно: вверх ↑, вниз ↓, влево ←, вправо →. Если Робот получит команду передвижения сквозь стену, то он разрушится.
Также у Робота есть команда **закрасить**, при которой закрашивается клетка, в которой Робот находится в настоящий момент.
Ещё четыре команды – это команды проверки условий. Эти команды проверяют, свободен ли путь для Робота в каждом из четырёх возможных направлений:

**сверху свободно снизу свободно слева свободно справа свободно**

Эти команды можно использовать вместе с условием «**если**», имеющим следующий вид:
**если** *условие* **то**
*последовательность команд*
**все**
Здесь *условие* – одна из команд проверки условия.
*Последовательность команд* – это одна или несколько любых команд-приказов.
Например, для передвижения на одну клетку вправо, если справа нет стенки, и закрашивания клетки можно использовать такой алгоритм:
**если справа свободно то**
**вправо**
**закрасить**
**все**
В одном условии можно использовать несколько команд проверки условий, применяя логические связки **и**, **или**, **не**, например:
**если (справа свободно) и (не снизу свободно) то**
**вправо**
**все**
Для повторения последовательности команд можно использовать цикл «**пока**», имеющий следующий вид:
**нц пока** *условие*
*последовательность команд*
**кц**

© 2014 Федеральная служба по надзору в сфере образования и науки Российской Федерации

Например, для движения вправо, пока это возможно, можно использовать следующий алгоритм:

**нц пока справа свободно**
**вправо**
**кц**

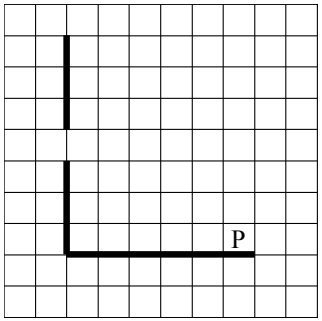

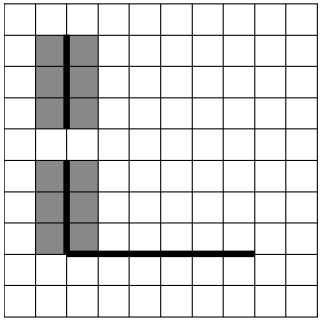

***Выполните задание.***

На бесконечном поле есть горизонтальная и вертикальная стены. Левый конец горизонтальной стены соединён с нижним концом вертикальной стены. **Длины стен неизвестны**. В вертикальной стене есть ровно один проход, точное место прохода и его ширина неизвестны. Робот находится в клетке, расположенной непосредственно над горизонтальной стеной у её правого конца.

На рисунке указан один из возможных способов расположения стен и Робота (Робот обозначен буквой «Р»).

Напишите для Робота алгоритм, закрашивающий все клетки, расположенные непосредственно левее и правее вертикальной стены. Проход должен остаться незакрашенным. Робот должен закрасить только клетки, удовлетворяющие данному условию. Например, для приведённого выше рисунка Робот должен закрасить следующие клетки (см. рисунок).

© 2014 Федеральная служба по надзору в сфере образования и науки Российской Федерации



При исполнении алгоритма Робот не должен разрушиться, выполнение алгоритма должно завершиться. Конечное расположение Робота может быть произвольным.

Алгоритм должен решать задачу для любого допустимого расположения стен и любого расположения и размера прохода внутри стены.

Алгоритм может быть выполнен в среде формального исполнителя или записан в текстовом редакторе.

Сохраните алгоритм в текстовом файле. Название файла и каталог для сохранения Вам сообщат организаторы экзамена.

**20.2** Напишите программу, которая в последовательности натуральных чисел определяет минимальное число, оканчивающееся на 4. Программа получает на вход количество чисел в последовательности, а затем сами числа. В последовательности всегда имеется число, оканчивающееся на 4.

Количество чисел не превышает 1000. Введённые числа не превышают 30 000.

Программа должна вывести одно число – минимальное число, оканчивающееся на 4.

**Пример работы программы:**

| Входные данные | Выходные данные |
|---|---|
| 3<br>24<br>14<br>34 | 14 |

© 2014 Федеральная служба по надзору в сфере образования и науки Российской Федерации

## Система оценивания экзаменационной работы по информатике и ИКТ

### Часть 1

Каждое из заданий с выбором ответа оценивается 1 баллом. За выполнение задания с выбором ответа выставляется 1 балл при условии, если обведён только один номер верного ответа. Если обведены и не перечёркнуты два и более ответов, в том числе правильный, то ответ не засчитывается.

| № задания | Ответ |
|---|---|
| 1 | 2 |
| 2 | 1 |
| 3 | 2 |
| 4 | 1 |
| 5 | 3 |
| 6 | 1 |

### Часть 2

Каждое из заданий с кратким ответом оценивается 1 баллом.

| № задания | Ответ |
|---|---|
| 7 | АДЖЛДЛАЛ |
| 8 | 30 |
| 9 | 70 |
| 10 | 41 |
| 11 | 12 |
| 12 | 5 |
| 13 | 1111110 |
| 14 | 21111 |
| 15 | 800 |
| 16 | 3 |
| 17 | ЖГАВБЕД |
| 18 | АГБВ |

© 2014 Федеральная служба по надзору в сфере образования и науки Российской Федерации



### Часть 3

### Критерии оценивания заданий с развёрнутым ответом

**19** В электронную таблицу занесли данные о калорийности продуктов. Ниже приведены первые пять строк таблицы.

| | A | B | C | D | E |
|---|---|---|---|---|---|
| 1 | Продукт | Жиры, г | Белки, г | Углеводы, г | Калорийность, Ккал |
| 2 | Арахис | 45,2 | 26,3 | 9,9 | 552 |
| 3 | Арахис жареный | 52 | 26 | 13,4 | 626 |
| 4 | Горох отварной | 0,8 | 10,5 | 20,4 | 130 |
| 5 | Горошек зелёный | 0,2 | 5 | 8,3 | 55 |

В столбце A записан продукт; в столбце B – содержание в нём жиров; в столбце C – содержание белков; в столбце D – содержание углеводов и в столбце E – калорийность этого продукта.
Всего в электронную таблицу были занесены данные по 1000 продуктам.

***Выполните задание***
Откройте файл с данной электронной таблицей (расположение файла Вам сообщат организаторы экзамена). На основании данных, содержащихся в этой таблице, ответьте на два вопроса.

1. Сколько продуктов в таблице содержат меньше 50 г углеводов и меньше 50 г белков? Запишите число этих продуктов в ячейку H2 таблицы.
2. Какова средняя калорийность продуктов с содержанием жиров менее 1 г? Ответ на этот вопрос запишите в ячейку H3 таблицы с точностью не менее двух знаков после запятой.

Полученную таблицу необходимо сохранить под именем, указанным организаторами экзамена.

© 2014 Федеральная служба по надзору в сфере образования и науки Российской Федерации

| **Содержание верного ответа и указания по оцениванию**<br>(допускаются иные формулировки ответа, не искажающие его смысла) |
|---|
| **Решение для OpenOffice.org Calc и для Microsoft Excel**<br>Первая формула используется для русскоязычной записи функций; вторая – для англоязычной.<br>В ячейку F2 запишем формулу<br>=ЕСЛИ(И(D2<50;C2<50);1;0)<br>=IF(AND(D2<50;C2<50);1;0)<br>Скопируем формулу во все ячейки диапазона F3:F1001.<br><br>В ячейку H2 запишем формулу<br>=СУММ(F2:F1001)<br>=SUM(F2:F1001)<br><br>В ячейку H3 запишем формулу<br>=СУММЕСЛИ(B2:B1001; "<1";E2:E1001)/СЧЁТЕСЛИ(B2:B1001;"<1")<br>=SUMIF(B2:B1001; "<1";E2:E1001)/COUNTIF(B2:B1001;"<1")<br>Возможны и другие варианты решения.<br><br>Если задание выполнено правильно и при выполнении задания использовались файлы, специально подготовленные для проверки выполнения данного задания, то должны получиться следующие ответы:<br><br>на первый вопрос: 864;<br>на второй вопрос: 89,45 |

| **Указания по оцениванию** | **Баллы** |
|---|---|
| Получены правильные ответы на оба вопроса. Допустима запись ответа в другие ячейки (отличные от тех, которые указаны в задании) при условии правильности полученных ответов. Допустима запись ответов с большей точностью | 2 |
| Получен правильный ответ только на один из двух вопросов | 1 |
| Правильные ответы не получены ни на один из вопросов | 0 |
| *Максимальный балл* | *2* |

© 2014 Федеральная служба по надзору в сфере образования и науки Российской Федерации



**20.1** Исполнитель Робот умеет перемещаться по лабиринту, начерченному на плоскости, разбитой на клетки. Между соседними (по сторонам) клетками может стоять стена, через которую Робот пройти не может.
У Робота есть девять команд. Четыре команды – это команды-приказы:

**вверх вниз влево вправо**

При выполнении любой из этих команд Робот перемещается на одну клетку соответственно: вверх ↑, вниз ↓, влево ←, вправо →. Если Робот получит команду передвижения сквозь стену, то он разрушится.
Также у Робота есть команда **закрасить**, при которой закрашивается клетка, в которой Робот находится в настоящий момент.
Ещё четыре команды – это команды проверки условий. Эти команды проверяют, свободен ли путь для Робота в каждом из четырёх возможных направлений:

**сверху свободно снизу свободно слева свободно справа свободно**

Эти команды можно использовать вместе с условием «**если**», имеющим следующий вид:
**если** *условие* **то**
*последовательность команд*
**все**
Здесь *условие* – одна из команд проверки условия.
*Последовательность команд* – это одна или несколько любых команд-приказов.
Например, для передвижения на одну клетку вправо, если справа нет стенки, и закрашивания клетки можно использовать такой алгоритм:
**если справа свободно то**
**вправо**
**закрасить**
**все**
В одном условии можно использовать несколько команд проверки условий, применяя логические связки **и**, **или**, **не**, например:
**если (справа свободно) и (не снизу свободно) то**
**вправо**
**все**
Для повторения последовательности команд можно использовать цикл «**пока**», имеющий следующий вид:
**нц пока** *условие*
*последовательность команд*
**кц**
Например, для движения вправо, пока это возможно, можно использовать следующий алгоритм:
**нц пока справа свободно**
**вправо**
**кц**

© 2014 Федеральная служба по надзору в сфере образования и науки Российской Федерации

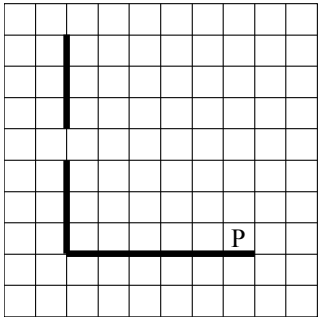

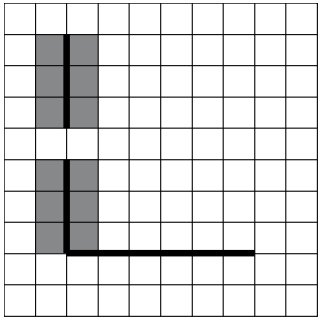

***Выполните задание.***

На бесконечном поле есть горизонтальная и вертикальная стены. Левый конец горизонтальной стены соединён с нижним концом вертикальной стены. **Длины стен неизвестны**. В вертикальной стене есть ровно один проход, точное место прохода и его ширина неизвестны. Робот находится в клетке, расположенной непосредственно над горизонтальной стеной у её правого конца.

На рисунке указан один из возможных способов расположения стен и Робота (Робот обозначен буквой «Р»).

Напишите для Робота алгоритм, закрашивающий все клетки, расположенные непосредственно левее и правее вертикальной стены. Проход должен остаться незакрашенным. Робот должен закрасить только клетки, удовлетворяющие данному условию. Например, для приведённого выше рисунка Робот должен закрасить следующие клетки (см. рисунок).

При исполнении алгоритма Робот не должен разрушиться, выполнение алгоритма должно завершиться. Конечное расположение Робота может быть произвольным.

© 2014 Федеральная служба по надзору в сфере образования и науки Российской Федерации



Алгоритм должен решать задачу для любого допустимого расположения стен и любого расположения и размера прохода внутри стены.

Алгоритм может быть выполнен в среде формального исполнителя или записан в текстовом редакторе.

Сохраните алгоритм в текстовом файле. Название файла и каталог для сохранения Вам сообщат организаторы экзамена.

| **Содержание верного ответа и указания по оцениванию**<br>(допускаются иные формулировки ответа, не искажающие его смысла) |
|---|
| Команды исполнителя будем записывать жирным шрифтом, а комментарии – курсивом. Начало комментария будем обозначать символом «\|».<br>*\|Двигаемся влево, пока не дойдём до вертикальной стены*<br>**нц пока слева свободно**<br>  **влево**<br>**кц**<br>*\|Двигаемся вверх, пока не дойдём до прохода в стене, и закрашиваем клетки*<br>**нц пока не слева свободно**<br>  **закрасить**<br>  **вверх**<br>**кц**<br>*\|Двигаемся дальше до вертикальной стены*<br>**нц пока слева свободно**<br>  **вверх**<br>**кц**<br>*\|Двигаемся вверх до конца стены и закрашиваем клетки*<br>**нц пока не слева свободно**<br>  **закрасить**<br>  **вверх**<br>**кц**<br>*\|Обходим стену*<br>**влево**<br>**вниз**<br>*\|Двигаемся вниз, пока не дойдём до прохода в стене, и закрашиваем клетки*<br>**нц пока не справа свободно**<br>  **закрасить**<br>  **вниз**<br>**кц**<br>*\|Двигаемся дальше до вертикальной стены*<br>**нц пока справа свободно**<br>  **вниз**<br>**кц** |

© 2014 Федеральная служба по надзору в сфере образования и науки Российской Федерации

*Двигаемся вниз до конца стены и закрашиваем клетки*
**нц пока не справа свободно**
    **закрасить**
    **вниз**
**кц**
Возможны и другие варианты решения.
Допускается использование иного синтаксиса инструкций исполнителя, более привычного для учащихся.
Допускается наличие отдельных синтаксических ошибок, не искажающих замысла автора решения

| Указания по оцениванию | Баллы |
|---|---|
| Алгоритм правильно работает при всех допустимых исходных данных | 2 |
| При всех допустимых исходных данных верно следующее:<br>1) выполнение алгоритма завершается, и при этом Робот не разбивается;<br>2) закрашено не более 10 лишних клеток;<br>3) остались незакрашенными не более 10 клеток из числа тех, которые должны были быть закрашены | 1 |
| Задание выполнено неверно, т. е. не выполнены условия, позволяющие поставить 1 или 2 балла | 0 |
| *Максимальный балл* | *2* |

**20.2** Напишите программу, которая в последовательности натуральных чисел определяет минимальное число, оканчивающееся на 4. Программа получает на вход количество чисел в последовательности, а затем сами числа. В последовательности всегда имеется число, оканчивающееся на 4.
Количество чисел не превышает 1000. Введённые числа не превышают 30 000.
Программа должна вывести одно число – минимальное число, оканчивающееся на 4.

**Пример работы программы:**

| Входные данные | Выходные данные |
|---|---|
| 3<br>24<br>14<br>34 | 14 |

© 2014 Федеральная служба по надзору в сфере образования и науки Российской Федерации



**Содержание верного ответа и указания по оцениванию**
(допускаются иные формулировки ответа, не искажающие его смысла)

Решением является программа, записанная на любом языке программирования. Пример верного решения, записанного на языке Паскаль:

```
var n,i,a,min: integer;
begin
    readln(n);
    min := 30001;
    for i := 1 to n do
      begin
        readln(a);
        if (a mod 10 = 4) and (a < min)
            then min :=  a;
      end;
    writeln(min)
end.
```

Возможны и другие варианты решения.
Для проверки правильности работы программы необходимо использовать следующие тесты:

| № | Входные данные | Выходные данные |
|---|---|---|
| 1 | 3<br>2<br>4<br>19 | 4 |
| 2 | 23<br>14<br>24<br>44 | 14 |
| 3 | 13<br>24<br>44<br>4 | 4 |

| Указания по оцениванию | Баллы |
|---|---|
| Предложено верное решение. Программа правильно работает на всех приведённых выше тестах.<br>Программа может быть записана на любом языке программирования | 2 |
| Программа выдаёт неверный ответ на одном из тестов, приведённых выше. Например, решение, в котором не задано условие отбора чисел (a mod 10 = 4), выдаст неправильный ответ на тесте № 1 | 1 |
| Программа выдаёт на тестах неверные ответы, отличные от описанных в критерии на 1 балл | 0 |
| *Максимальный балл* | *2* |

© 2014 Федеральная служба по надзору в сфере образования и науки Российской Федерации